. . . . . .

imię i nazwisko

Karta 49

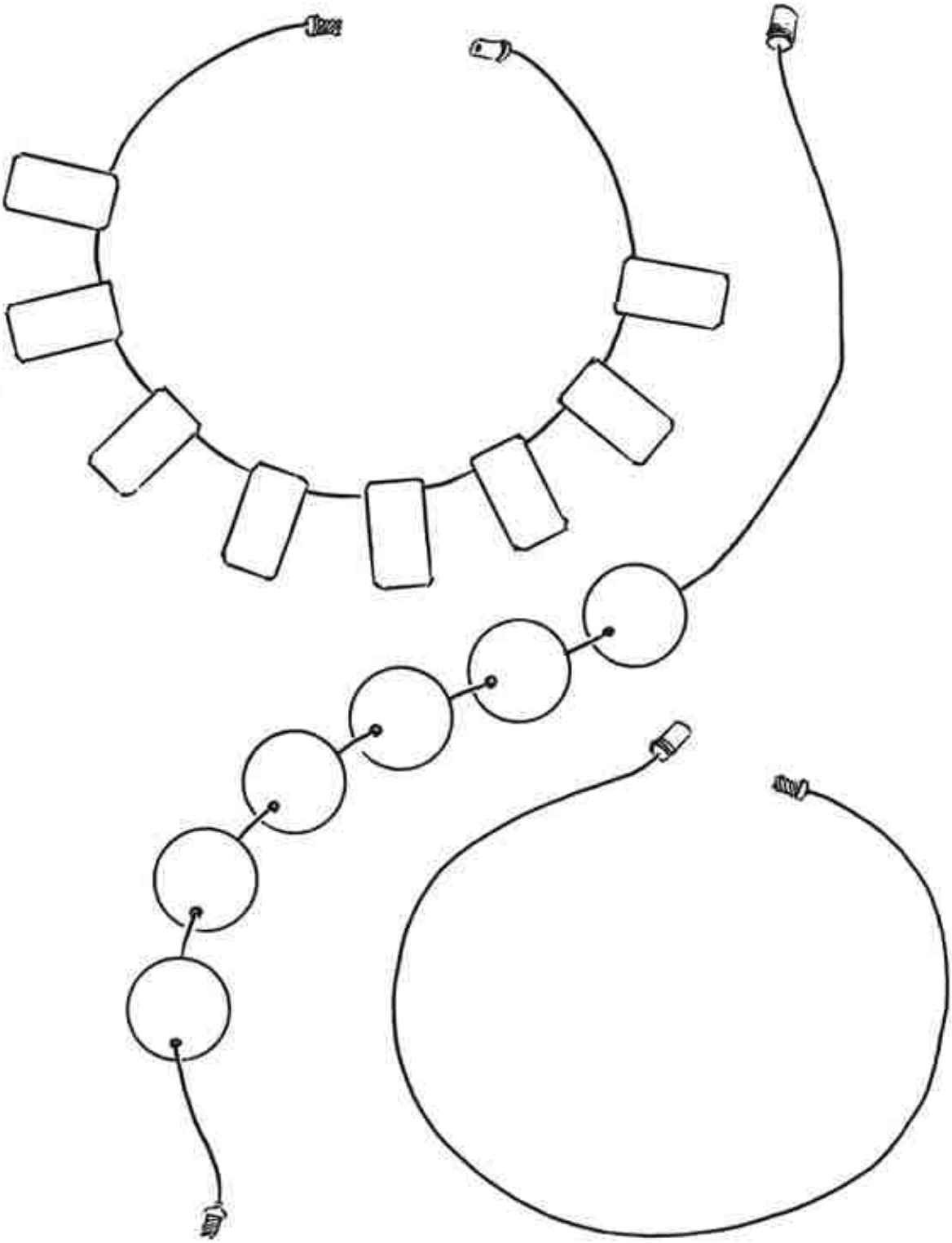

Policz kamienie w naszyjnikach. Dorysuj brakujące kamienie w naszyjnikach, tak by było ich po dziesięć. Ile powinieneś dorysować prostokątnych kamieni, a ile okrągłych? Zaprojektuj bransoletkę z sześcioma kamieniami o dowolnym kształcie.

Karta 50

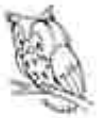

.....

imię i nazwisko

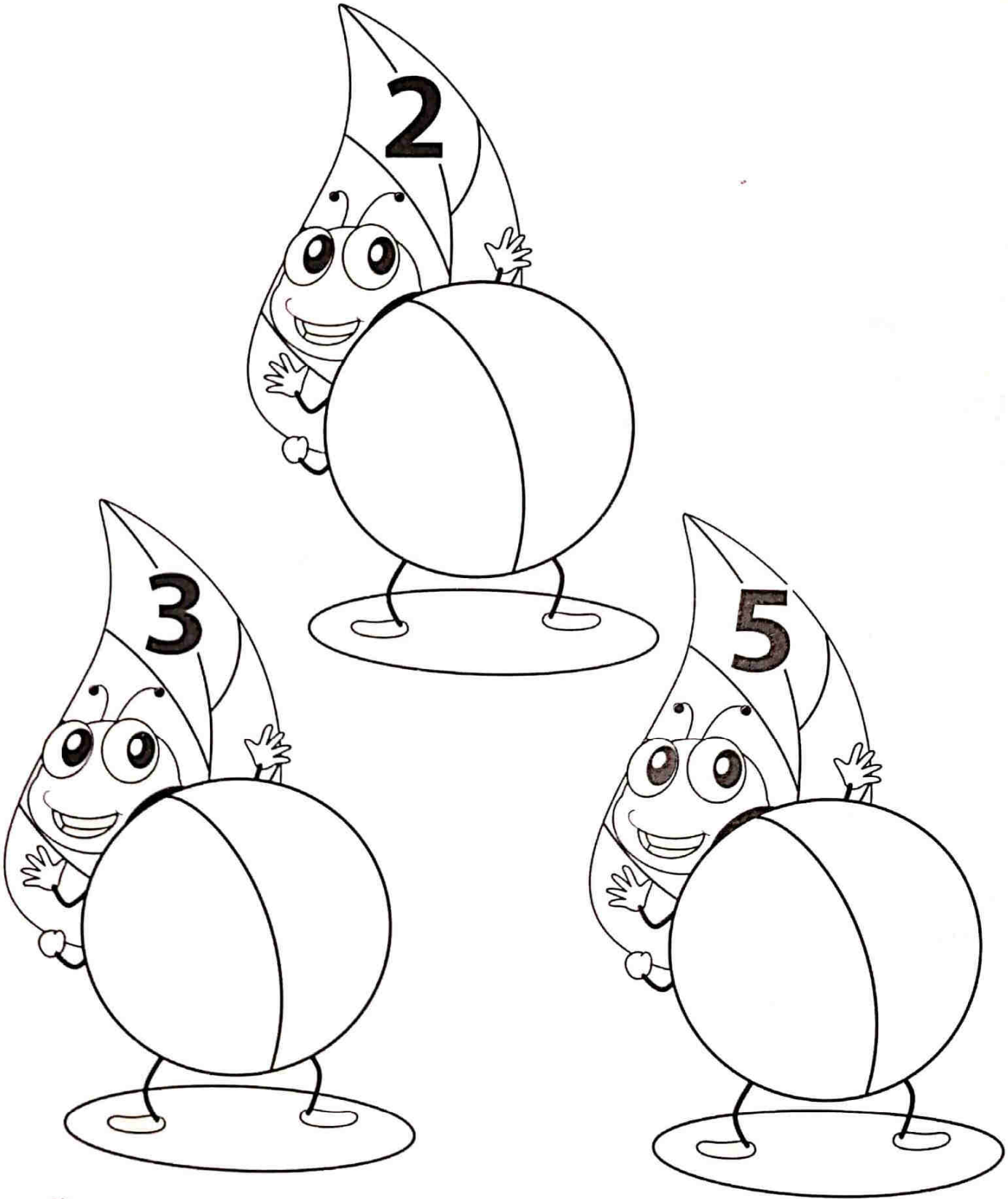

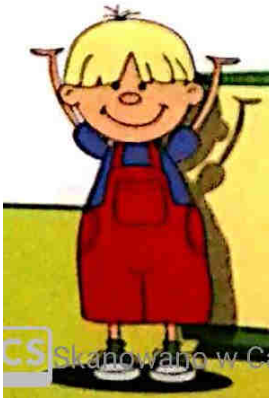

Spróbuj policzyć zwierzęta na łące. W notatniku ekologa, na dole strony zanotuj za pomocą kropek, ile jest motyli, biedronek i ptaków różnego gatunku. Których zwierząt jest najwięcej, a których najmniej?

Narysuj każdej biedronce o dwie kropki więcej niż wskazuje cyfra. Pokoloruj rysunek.

CS Skanowano w CamScanner